3	4	5	6	7

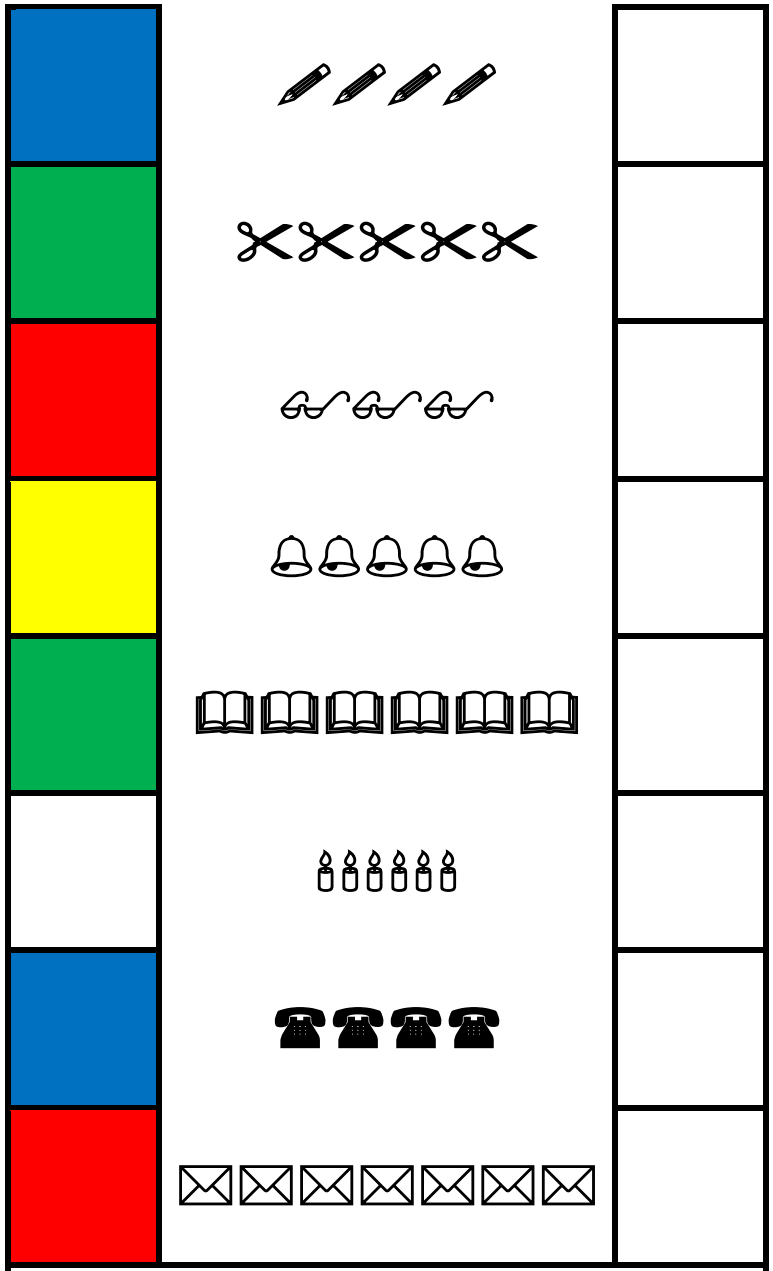

Fiche 1 *Dénombrer une collection jusqu'à 10.*

4	5	6	7	8

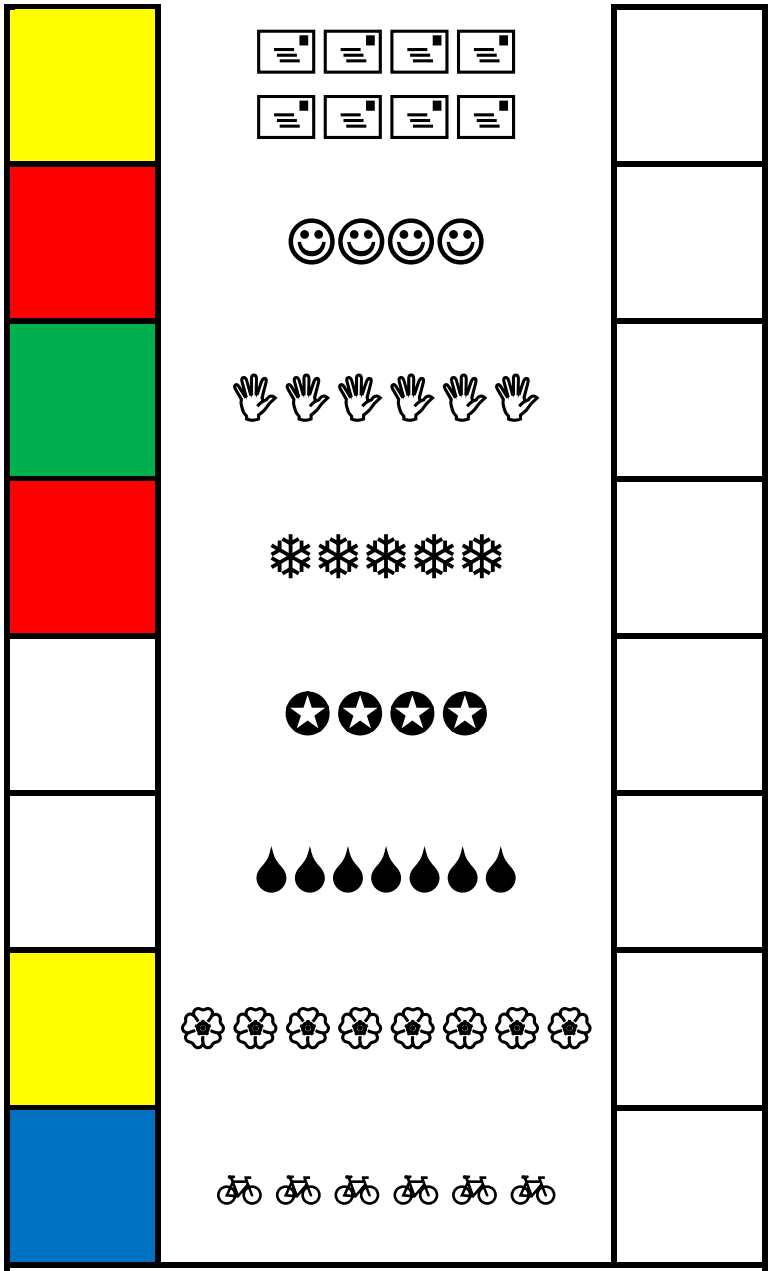

Fiche 2 *Dénombrer une collection jusqu'à 10.*

5	6	7	8	9

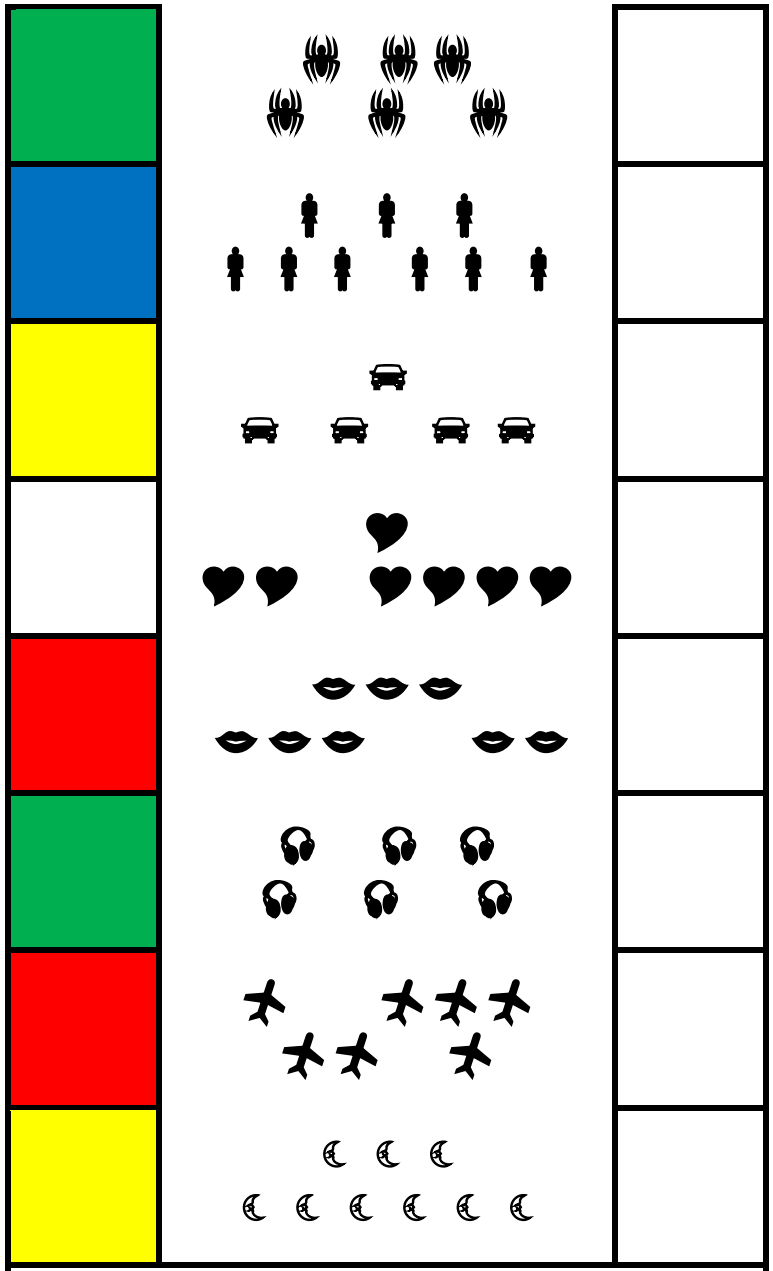

Fiche 3 *Dénombrer une collection jusqu'à 10.*

6	7	8	9	10

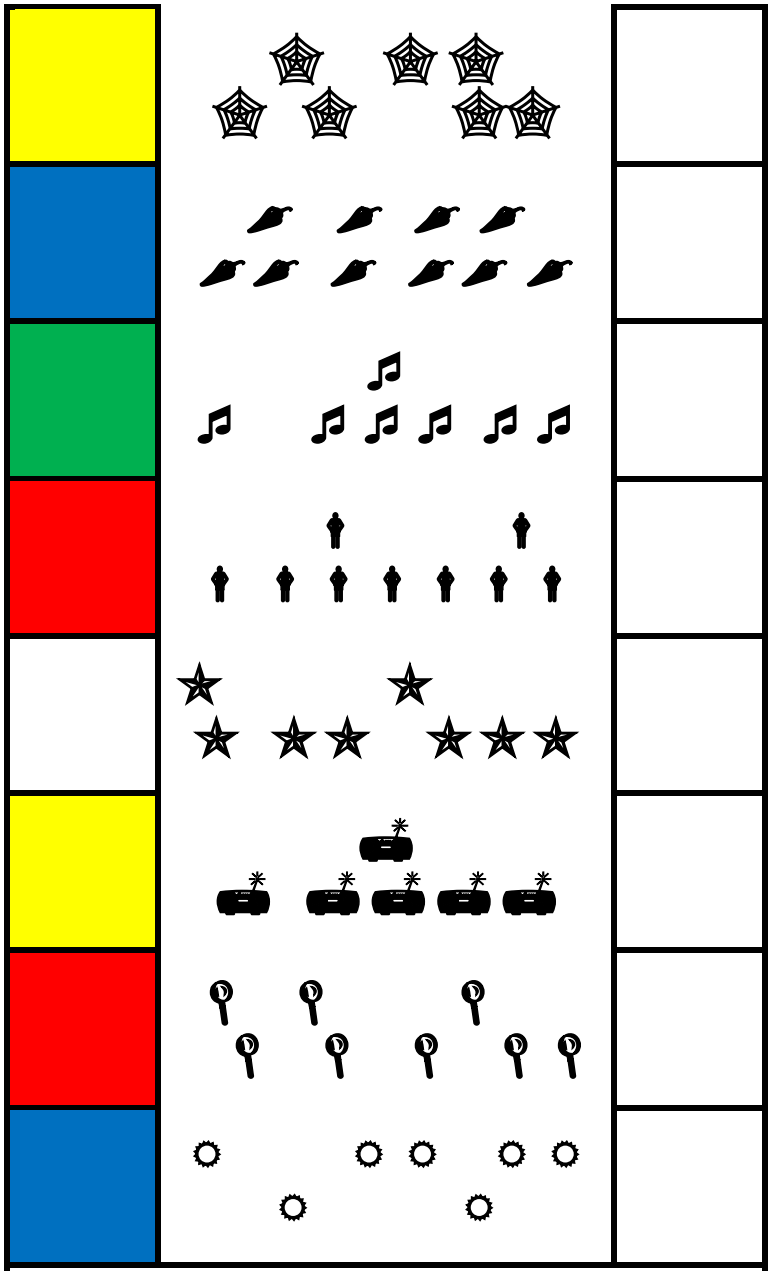

Fiche 4 *Dénombrer une collection jusqu'à 10.*

5	8	3	6	9

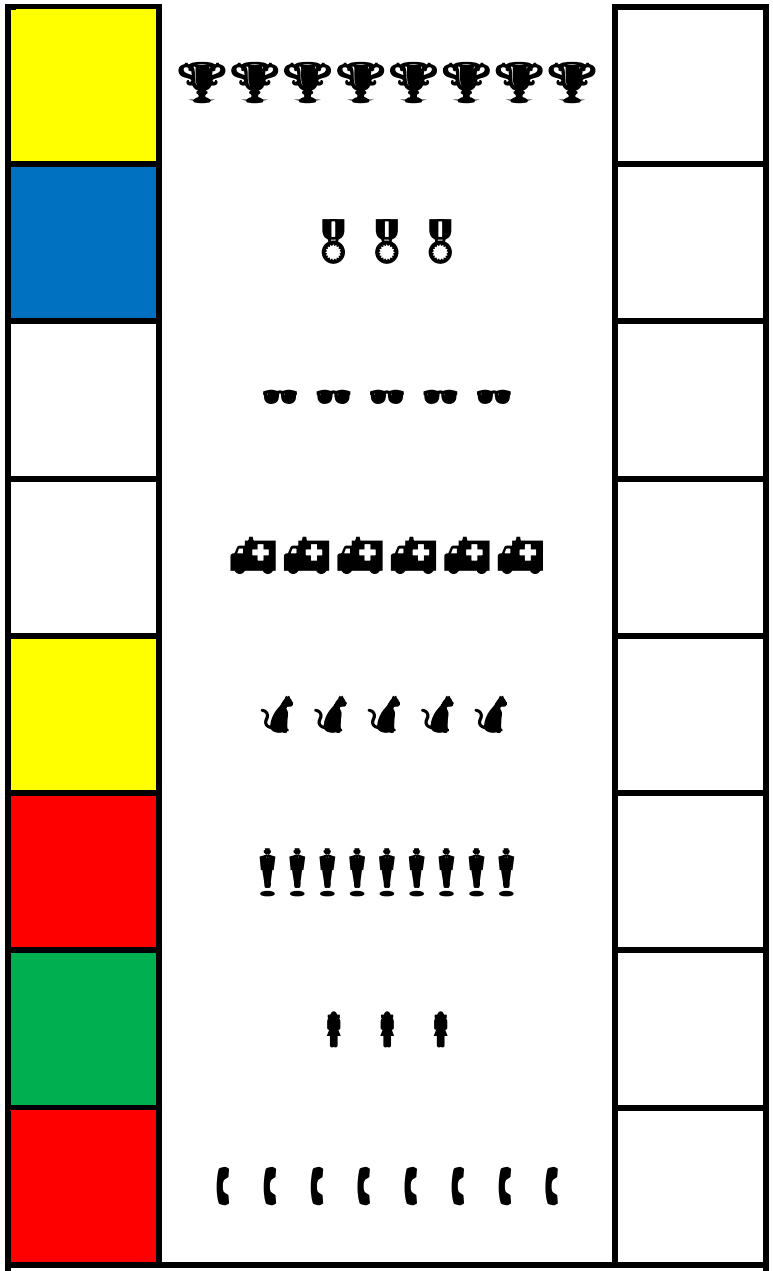

Fiche 5 *Dénombrer une collection jusqu'à 10.*

9	6	10	8	4

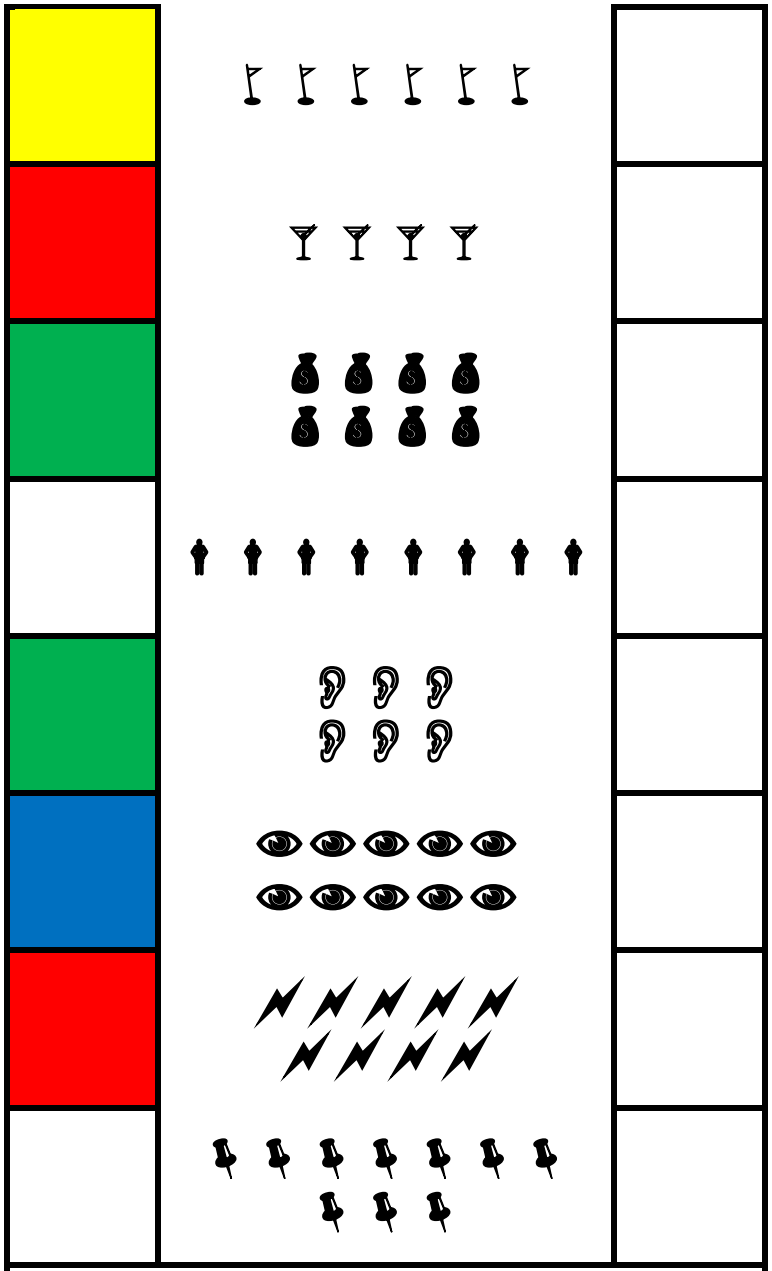

Fiche 6 *Dénombrer une collection jusqu'à 10.*

3	4	5	6	7

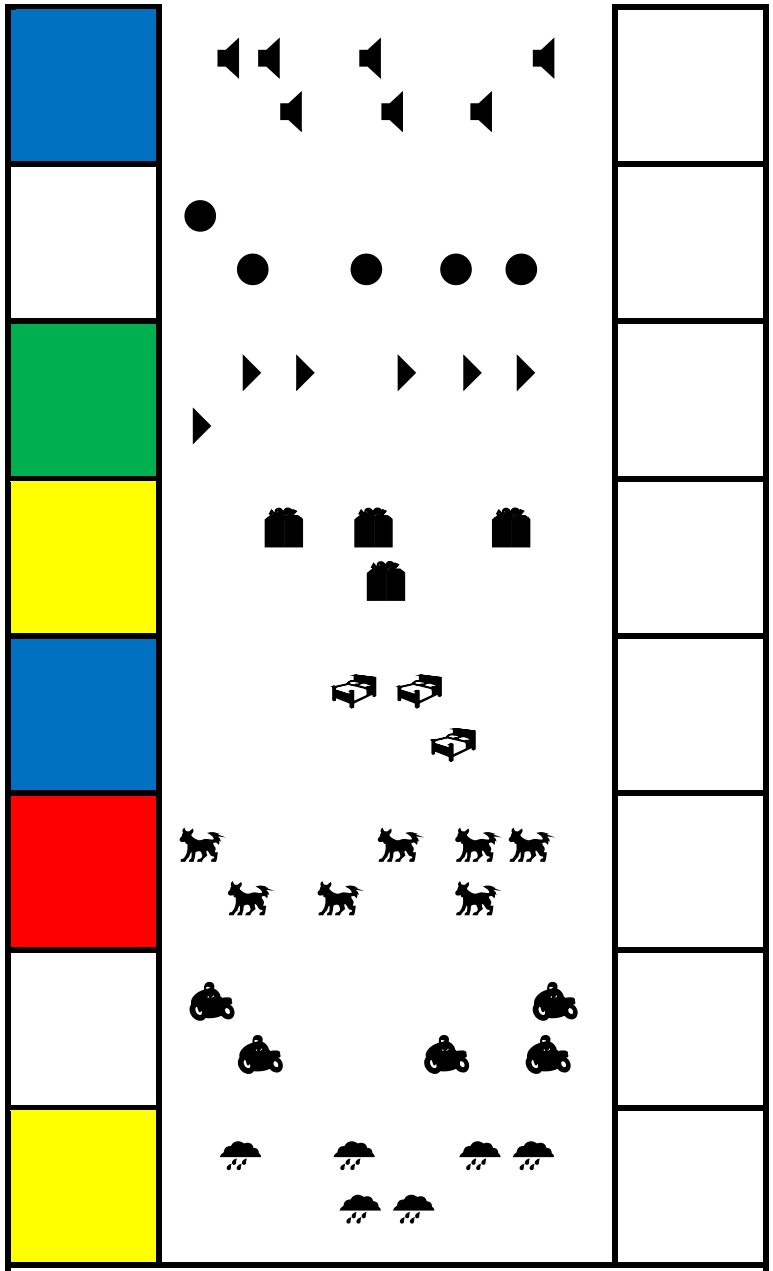

Fiche 7 *Dénombrer une collection jusqu'à 10.*

5	6	7	8	9

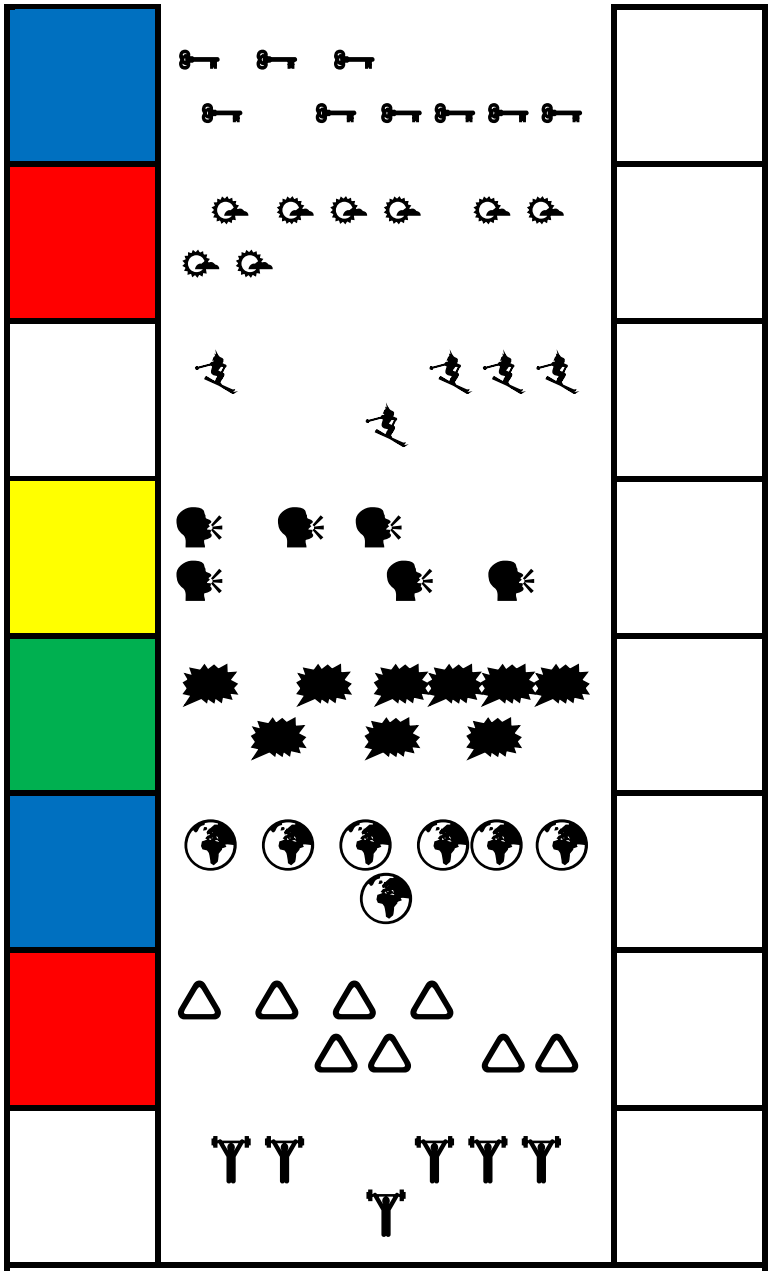

Fiche 8 *Dénombrer une collection jusqu'à 10.*

4	5	6	7	8

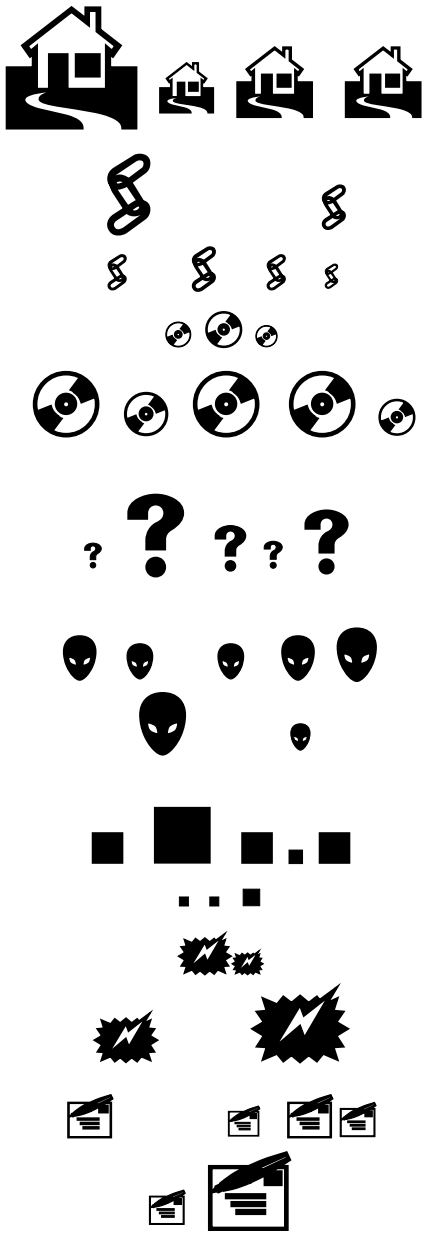

Fiche 9 *Dénombrer une collection jusqu'à 10.*

6	7	8	9	10

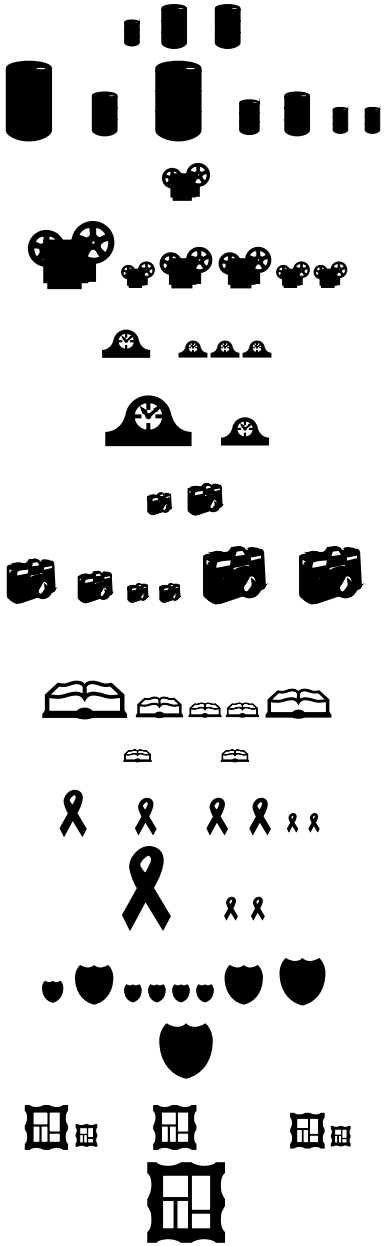

Fiche 10 *Dénombrer une collection jusqu'à 10.*

1	2	4	6	9

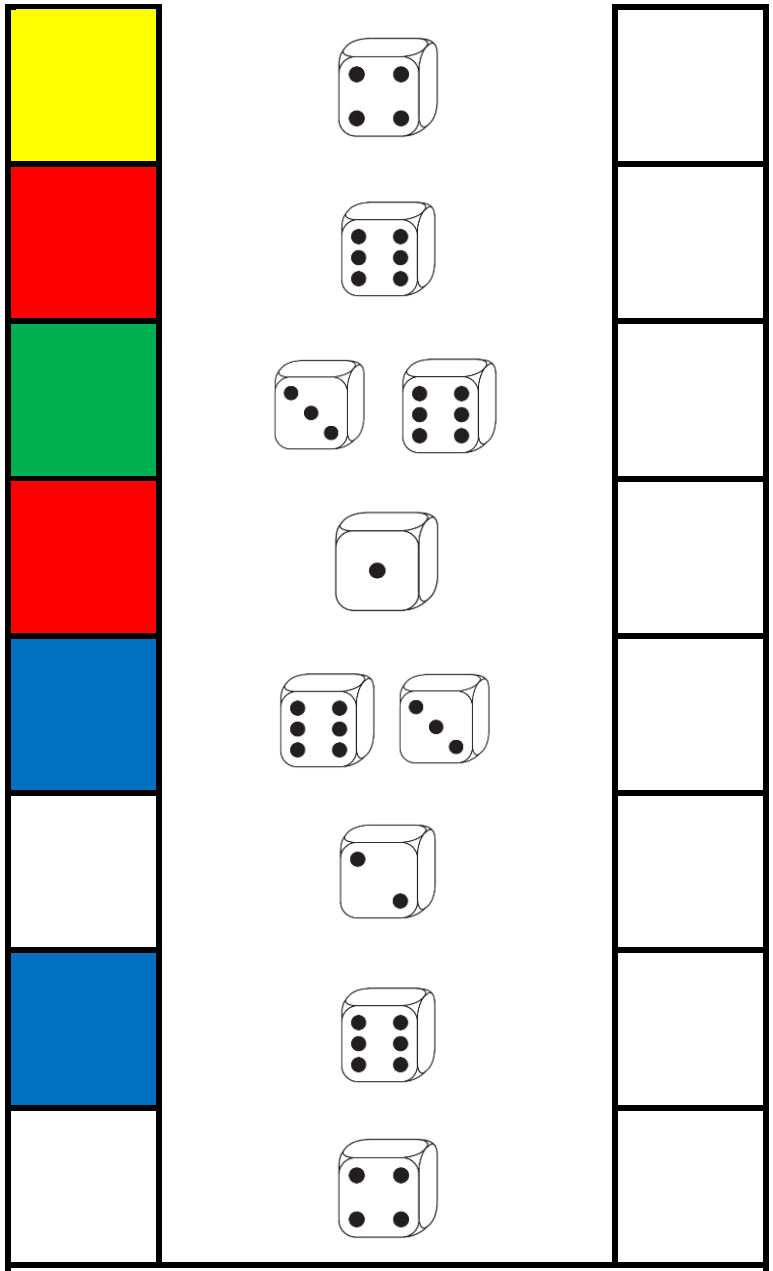

Fiche 1 *Reconnaître les différentes représentations des chiffres de 0 à 10.*

3	5	7	8	10

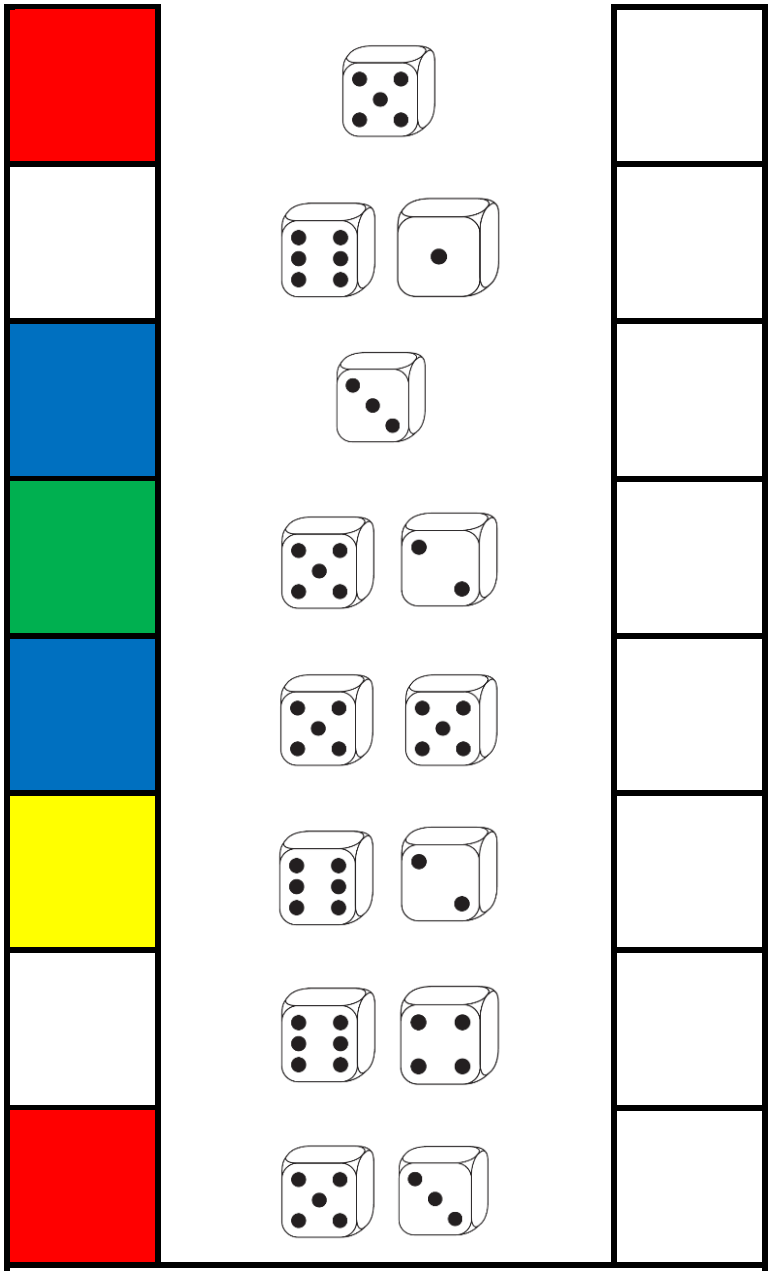

Fiche 2 *Reconnaître les différentes représentations des chiffres de 0 à 10.*

3	4	6	7	9

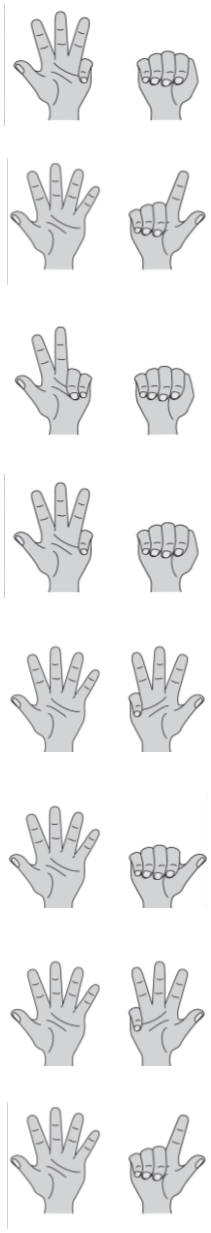

Fiche 3 *Reconnaître les différentes représentations des chiffres de 0 à 10.*

1	2	5	8	10

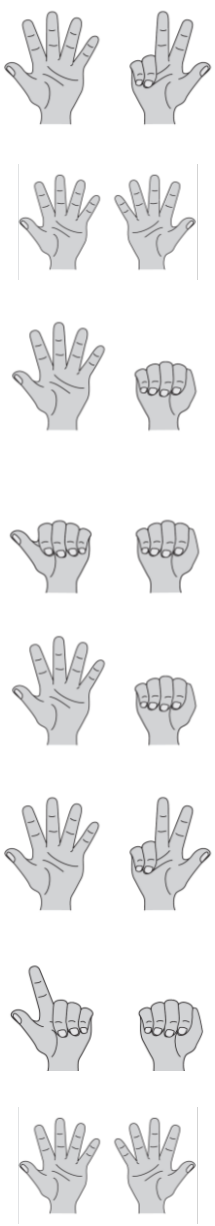

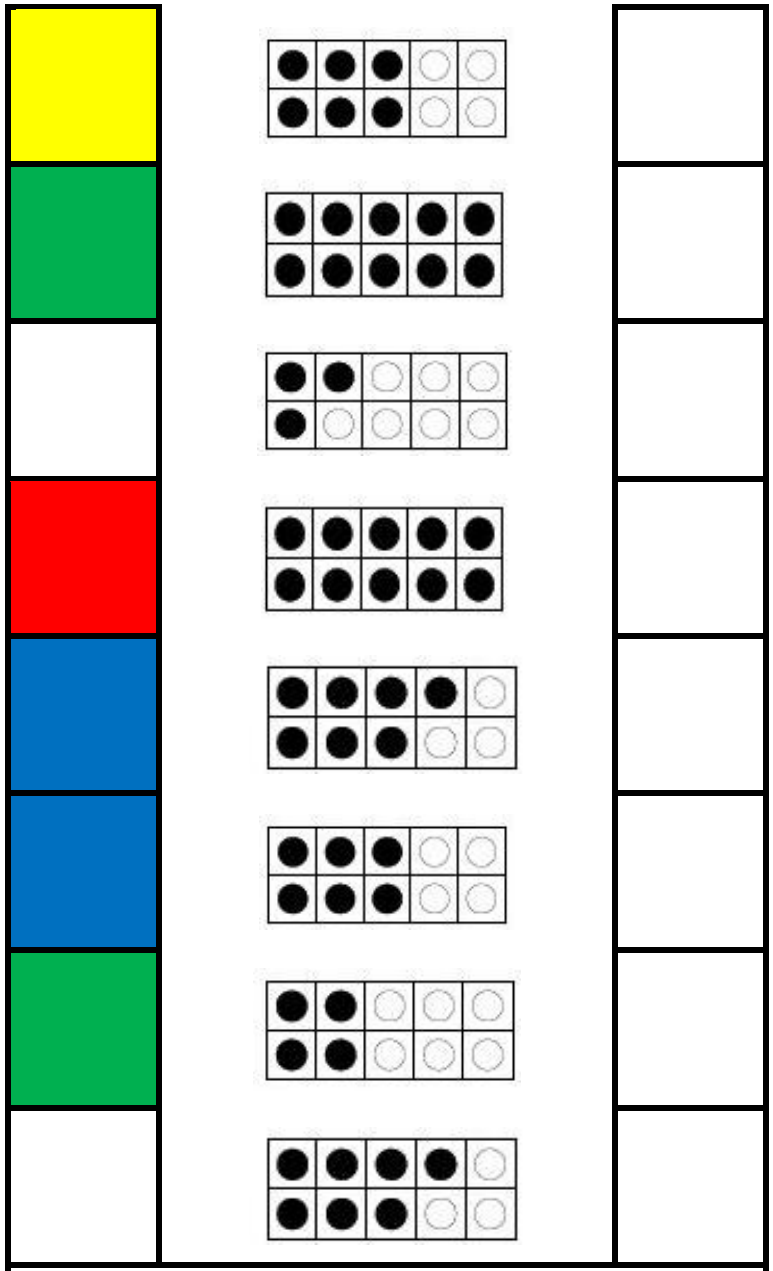

Fiche 4 *Reconnaître les différentes représentations des chiffres de 0 à 10.*

3	4	6	7	10

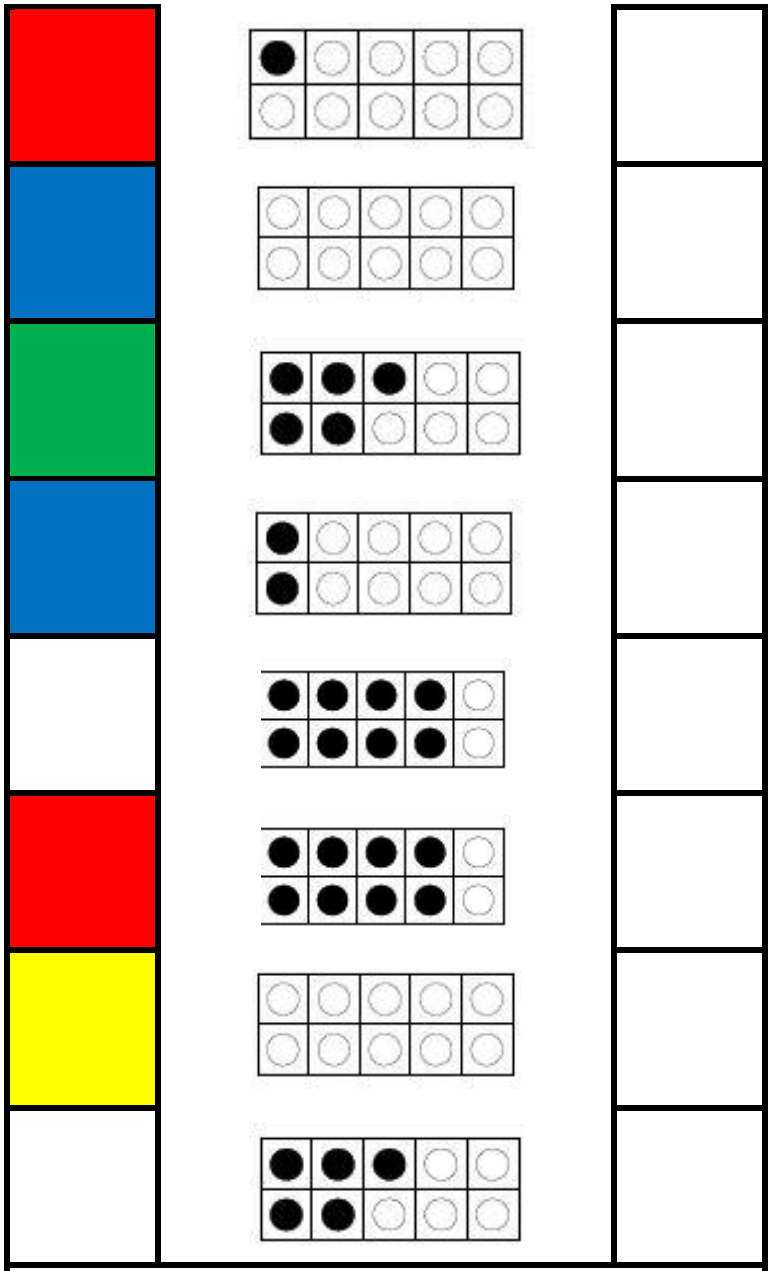

Fiche 5 *Reconnaître les différentes représentations des chiffres de 0 à 10.*

0	1	2	5	8

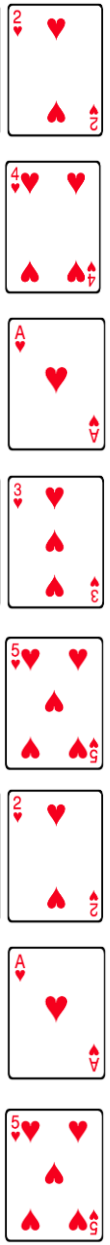

Fiche 6 *Reconnaître les différentes représentations des chiffres de 0 à 10.*

1	2	3	4	5

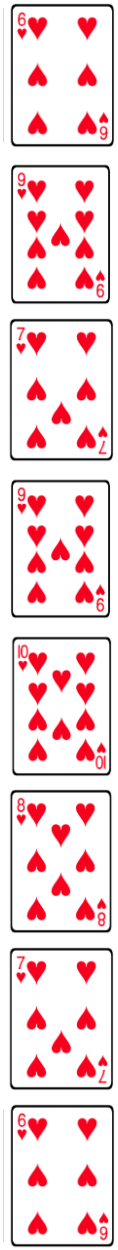

Fiche 7 *Reconnaître les différentes représentations des chiffres de 0 à 10.*

6	7	8	9	10

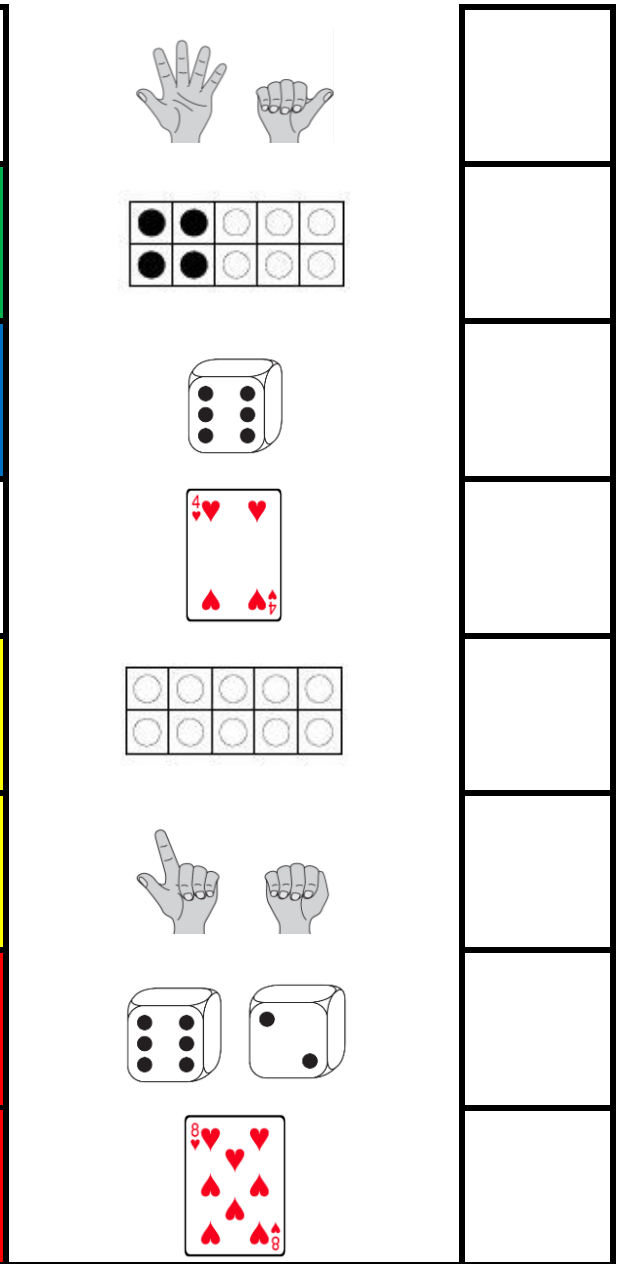

Fiche 8 *Reconnaître les différentes représentations des chiffres de 0 à 10.*

0	2	4	6	8

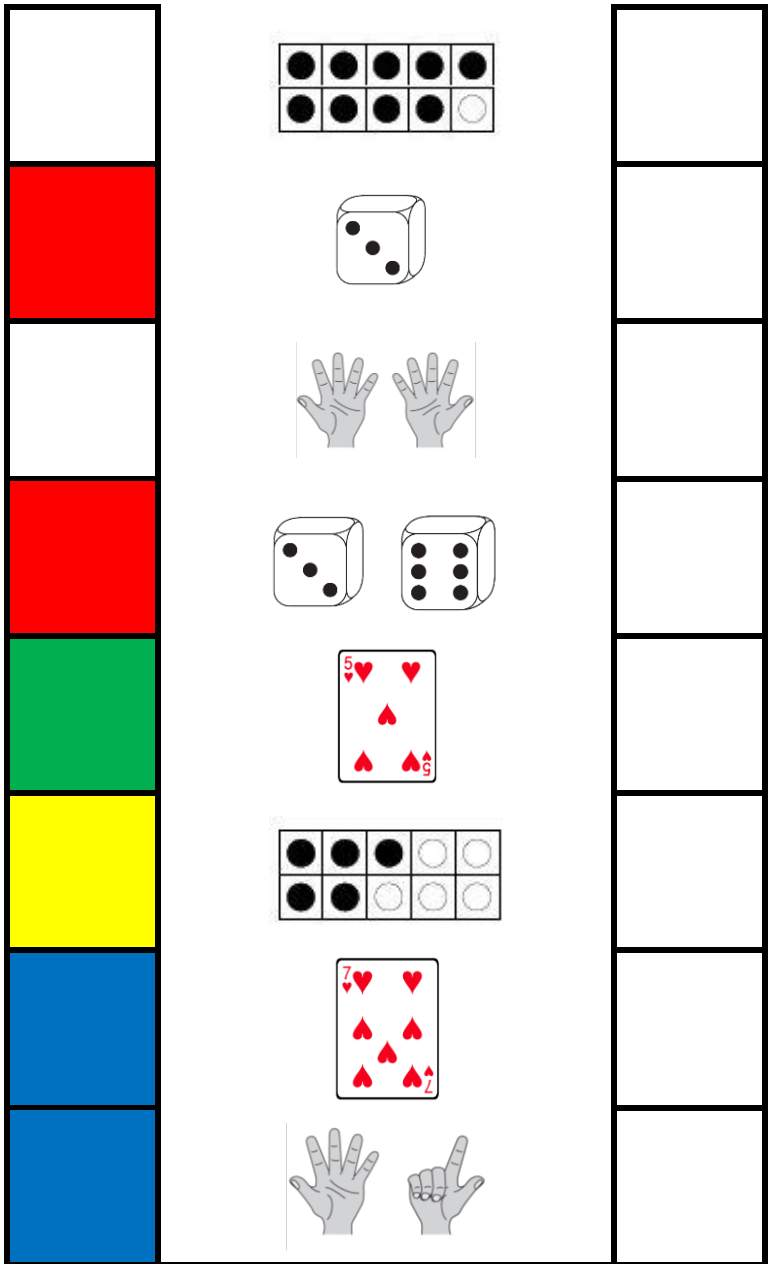

Fiche 9 *Reconnaître les différentes représentations des chiffres de 0 à 10.*

3	5	7	9	10

Fiche 10 *Reconnaître les différentes représentations des chiffres de 0 à 10.*

3	5	7	8	10

0	1	2	...	
7	8	9	...	
2	3	4	...	
6	7	...	9	
5	6	...	8	
1	2	...	4	
5	6	7	...	
4	5	6	...	

Fiche 1 *Compléter une suite numérique.*

2	4	6	9	10

3	4	5	...	
0	1	...	3	
7	8	9	...	
4	5	...	7	
6	7	8	...	
8	9	...	11	
2	3	...	5	
7	8	...	10	

Fiche 2 *Compléter une suite numérique.*

0	2	4	6	8

11	10	9	…	
5	4	3	…	
9	…	7	6	
7	6	5	…	
3	2	1	…	
…	3	2	1	
9	8	7	…	
4	3	…	1	

Fiche 3 *Compléter une suite numérique.*

1	3	5	7	9

6	5	4	…	
11	10	…	8	
10	…	8	7	
…	4	3	2	
…	2	1	0	
8	…	6	5	
9	8	…	6	
4	3	2	…	

Fiche 4 *Compléter une suite numérique.*

1	4	6	9	10

...	5	6	7
3	2	...	0
8	...	10	11
9	8	7	...
2	3	...	5
11	...	9	8
...	7	8	9
...	9	8	7

Fiche 5 *Compléter une suite numérique.*

2	3	5	7	8

6	...	8	9
...	4	3	2
0	1	...	3
...	7	6	5
3	4	...	6
3	...	1	0
5	6	7	...
10	9	8	...

Fiche 6 *Compléter une suite numérique.*

11	12	13	14	15

10	11	12	...
13	14	...	16
8	9	10	...
11	...	13	14
14	...	16	17
12	...	14	15
...	15	16	17
...	12	13	14

Fiche 7 *Compléter une suite numérique.*

10	11	13	15	16

13	12	11	...
...	15	14	13
12	...	10	9
18	17	...	15
...	9	8	7
14	13	12	...
17	16	...	14
16	...	14	13

Fiche 8 *Compléter une suite numérique.*

10	12	14	15	16

13	14	15	…	
12	11	…	9	
10	11	…	13	
…	13	12	11	
…	16	17	18	
9	…	11	12	
13	12	11	…	
12	13	14	…	

Fiche 9 *Compléter une suite numérique.*

10	11	13	15	16

…	14	13	12	
9	…	11	12	
18	17	…	15	
16	15	14	…	
8	9	10	…	
13	14	…	16	
15	…	17	18	
…	14	15	16	

Fiche 10 *Compléter une suite numérique.*